時こくと 時間
時計を 見て 答えましょう１（７）

年　　組　名前

つぎの 時間は 何分ですか。

1

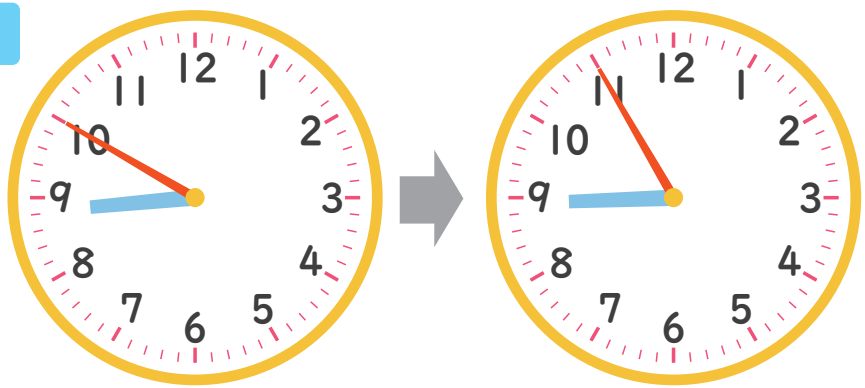

答え

2

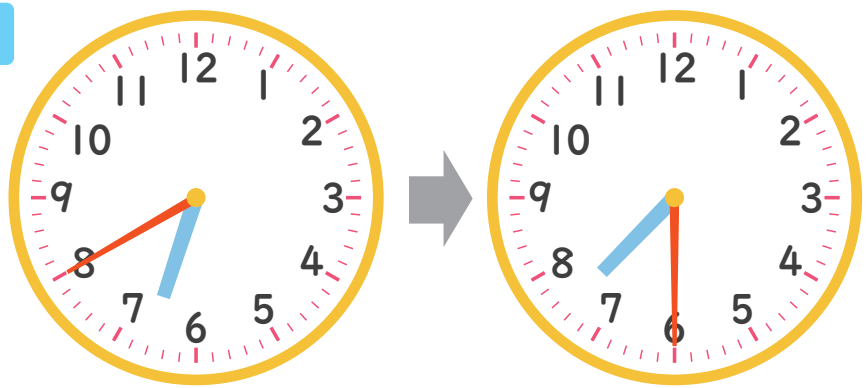

答え

3

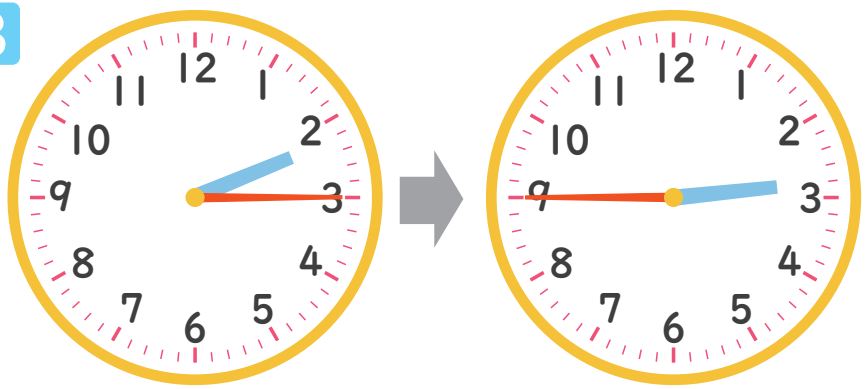

答え

4

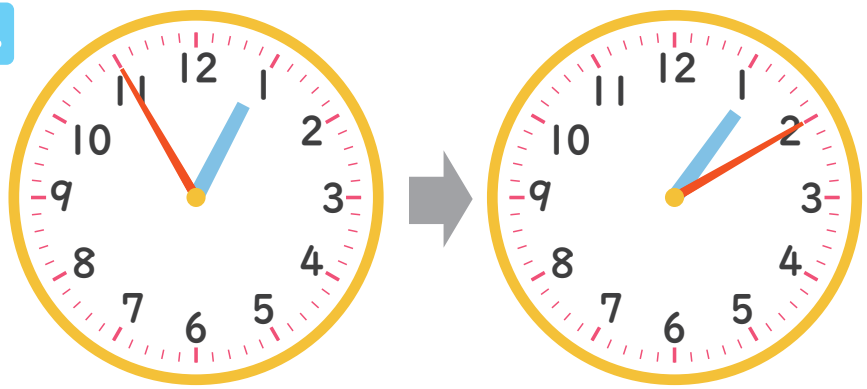

答え